الفصل ٣ طَرائِقُ الطَّرْحِ

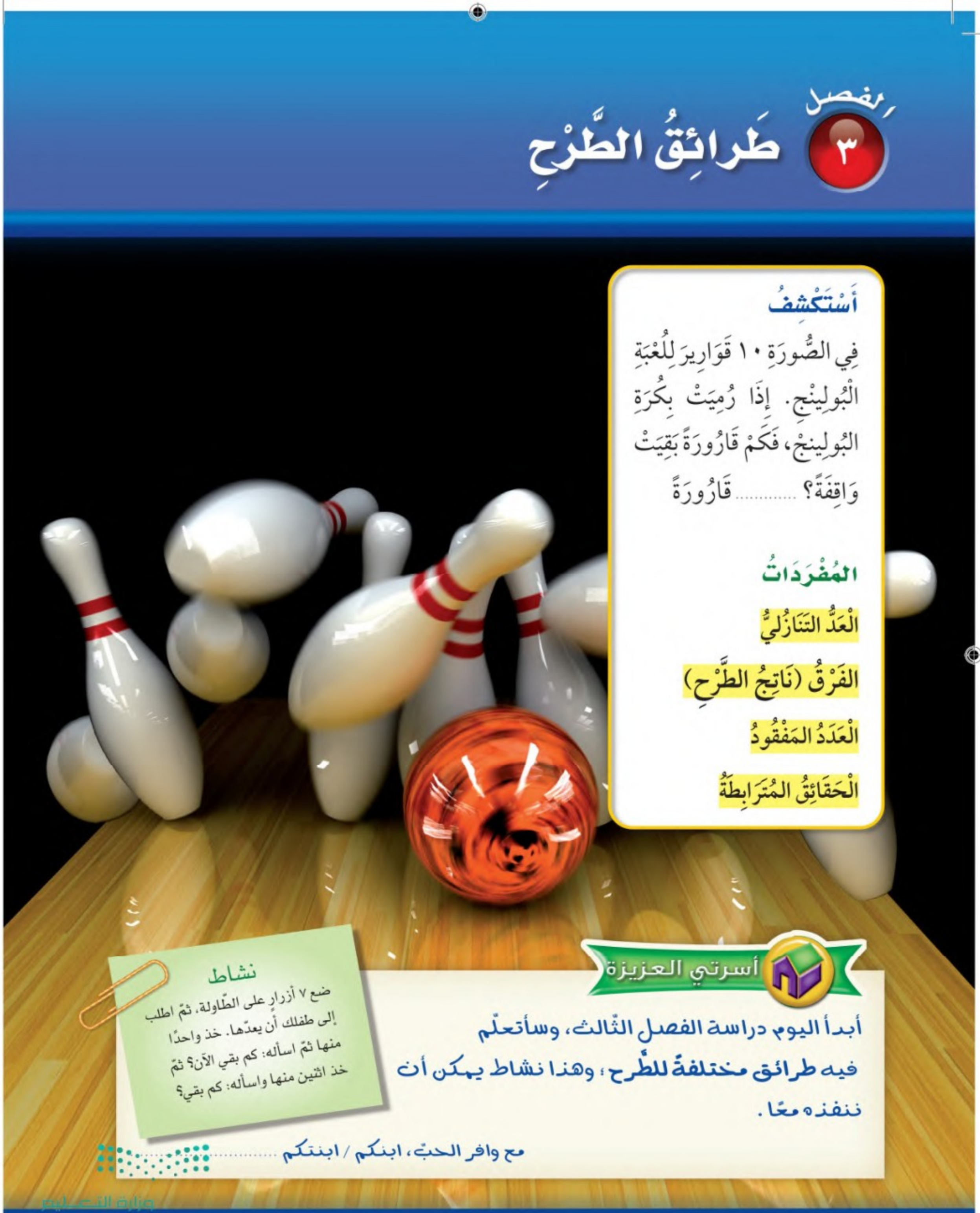

أَسْتَكْشِفُ

فِي الصُّورَةِ ١٠ قَوَارِيرَ لِلُعْبَةِ الْبُولِينْجِ. إِذَا رُمِيَتْ بِكُرَةِ الْبُولِينْجِ، فَكَمْ قَارُورَةً بَقِيَتْ وَاقِفَةً؟ ..... قَارُورَةً

المُفْرَدَاتُ

الْعَدُّ التَنَازُلِيُّ

الفَرْقُ (نَاتِجُ الطَّرْحِ)

الْعَدَدُ المَفْقُودُ

الْحَقَائِقُ المُتَرَابِطَةُ

نشاط

ضع ٧ أزرارٍ على الطّاولة، ثمّ اطلب إلى طفلك أن يعدّها. خذ واحدًا منها ثمّ اسأله: كم بقي الآن؟ ثمّ خذ اثنين منها واسأله: كم بقي؟

أسرتي العزيزة

أبدأ اليوم دراسة الفصل الثّالث، وسأتعلّم فيه **طرائق مختلفة للطّرح**؛ وهذا نشاط يمكن أن ننفذه معًا.

مع وافر الحبّ، ابنكم / ابنتكم .....

وزارة التعليم
Ministry of Education
2022 - 1444

60-81.indd 60 27/03/2022 9:28 PM

موقع واجباتي

رابط الدرس الرقمي

www.ien.edu.sa

التَّهْيِئَة

أَعُدُّ، ثُمَّ أَكْتُبُ العَدَدَ:

١ 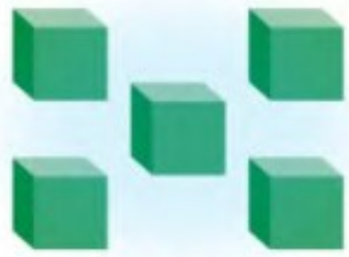

٥

٢ 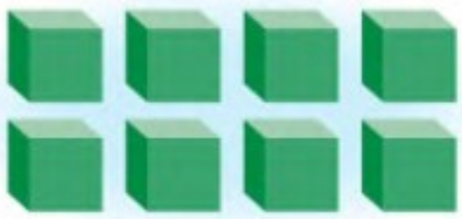

٨

أَجِدُ نَاتِجَ الطَّرْحِ:

٣ 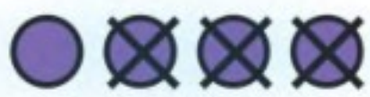

٤ − ٣ = ١

٤ 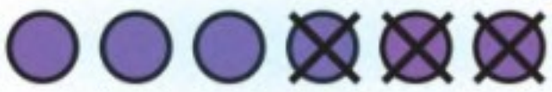

٦ − ٣ = ٣

٥ 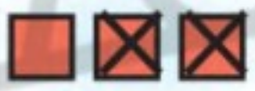

٣ − ٢ = ١

٦ 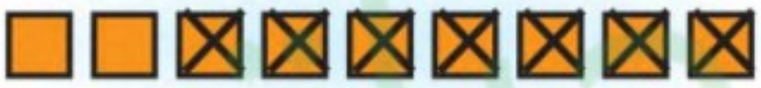

٩ − ٧ = ٢

أَضَعُ عَلامَةَ × لِأَجِدَ نَاتِجَ الطَّرْحِ:

٧ 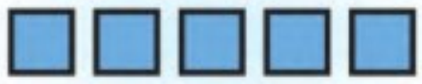

٥ − ١ = ٤

٨ 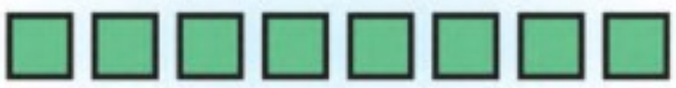

٨ − ٤ = ٤

أَحُلُّ:

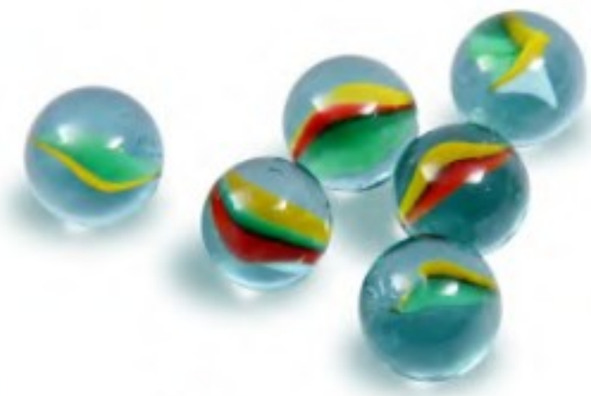

٩ وَضَعَتْ آلَاءُ ٦ كُراتٍ زُجَاجِيَّةٍ صَغِيرَةٍ في إِنَاءٍ. إِذَا أَخَذَتِ اثْنَتَيْنِ مِنْهَا، فَكَمْ كُرَةً زُجَاجِيَّةً بَقِيَتْ؟ ٤ كُرَاتٍ زُجَاجِيَّةٍ

٦ − ٢ = ٤

موقع واجباتي
60-81.indd 61 27/03/2022 9:28 PM

موقع واجباتي

رابط الدرس الرقمي

www.ien.edu.sa

٣-١ الطَّرْحُ بِالْعَدِّ التَّنازُلِيِّ

أَسْتَعِدُّ

فِكْرَةُ الدَّرْسِ

أَطْرَحُ بِالْعَدِّ التَّنازُلِيِّ عَلَى خَطِّ الأَعْدادِ.

المُفْرَداتُ

الْعَدُّ التَّنازُلِيُّ

الطَّرْحُ

نَاتِجُ الطَّرْحِ (الفَرْقُ)

أَسْتَعْمِلُ خَطَّ الأَعْدادِ، وَأَعُدُّ تَنازُلِيًّا لِأَطْرَحَ.

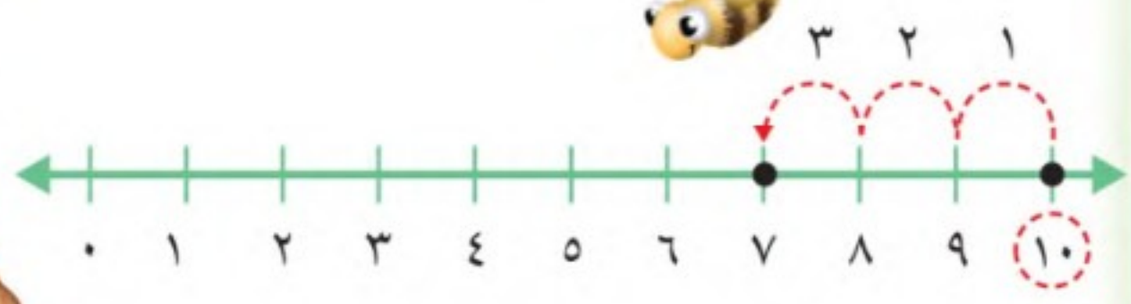

أَجِدُ نَاتِجَ الطَّرْحِ (الفَرْقَ): ١٠ − ٣

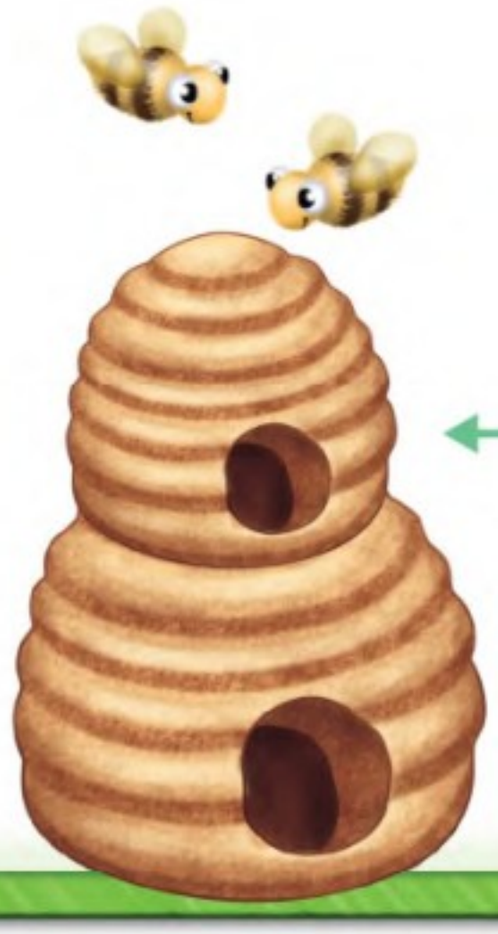

أَبْدَأُ بِالْعَدَدِ ١٠، ثُمَّ أَعُدُّ تَنازُلِيًّا بِمِقْدارِ ٣.

١٠ − ٣ = ٧

أَتَأَكَّدُ

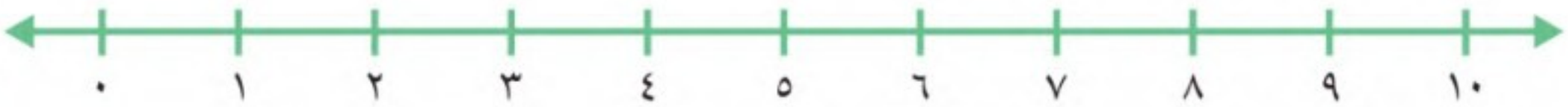

أَطْرَحُ بِالْعَدِّ التَّنازُلِيِّ مُسْتَعْمِلاً خَطَّ الأَعْدادِ:

١) ٧ − ٣ = ٤

٢) ٨ − ١ = ٧

٣) ٩ − ٢ = ٧

٤) ٦ − ٣ = ٣

٥) ٨ − ٢ = ٦

٦) ٤ − ١ = ٣

٧) ٧ − ١ = ٦

٨) **أَتَحَدَّثُ** كَيْفَ أَجِدُ نَاتِجَ الطَّرْحِ بِاسْتِعْمَالِ الْعَدِّ التَّنازُلِيِّ عَلَى خَطِّ الأَعْدادِ؟

إذا أردنا طرح عددين فإننا ننظر إلى العدد الأكبر ثم نعد تنازلياً بمقدار العدد الأصغر حتى نصل إلى ناتج الطرح.

وزارة التعليم
Ministry of Education
2022 - 1444

60-81.indd 62 موقع واجباتي 27/03/2022 9:28 PM

موقع واجباتي

أَتَدَرَّبُ

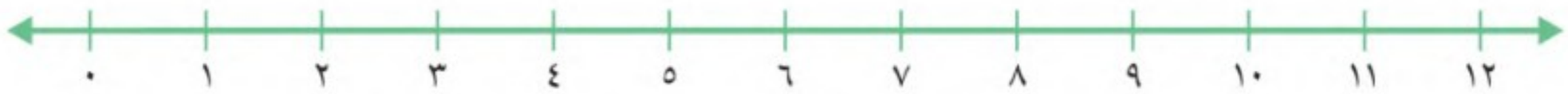

أَطْرَحُ بِالْعَدِّ التَّنَازُلِيِّ مُسْتَعملاً خَطَّ الأَعْدَادِ:

٩ ٣ − ٢ = ١

١٠ ١٢ − ٣ = ٩

١١ ٥ − ٢ = ٣

١٢ ٨ − ٣ = ٥

١٣ ١١ − ٣ = ٨

١٤ ١٠ − ٣ = ٧

١٥ ٩ − ٣ = ٦

١٦ ١١ − ٢ = ٩

١٧ ٣ − ١ = ٢

١٨
٩
− ١
٨

١٩
٥
− ٣
٢

٢٠
١٠
− ١
٩

٢١
٤
− ٢
٢

٢٢
٣
− ٢
١

٢٣
٤
− ٣
١

٢٤
٧
− ٢
٥

٢٥
٦
− ١
٥

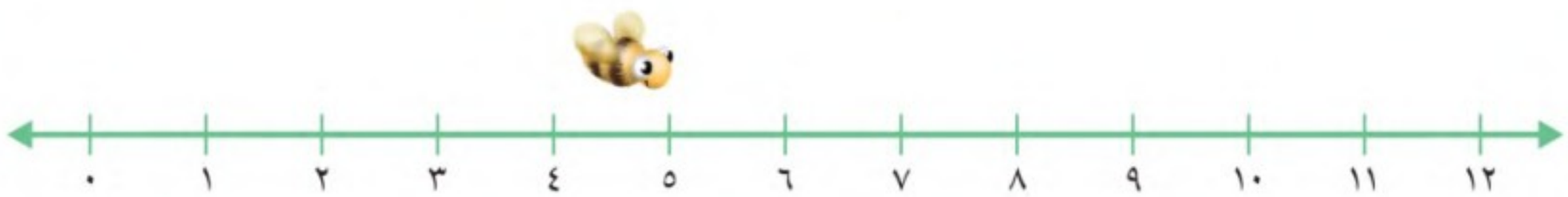

٢٦ **أَكْتُبُ** مَا الْعَدَدُ الَّذِي أَحْصُلُ عَلَيْه، عِنْدَمَا أَعُدُّ تَنازُلِيًّا عَلَى خَطِّ الأَعْدَادِ؟

أحصل على ناتج الطرح .

نشاطٌ منزليٌّ

اذكر عددًا بين ٣، ١٢، ثمّ اطلب إلى طفلك أن يطرح منه ١ أو ٢ أو ٣ ليجد ناتج الطّرح بالعدّ التّنازليّ.

وزارة التعليم
Ministry of Education
2022 - 1444

60-81.indd 63 موقع واجباتي 27/03/2022 9:28 PM

موقع واجباتي

رابط الدرس الرقمي

www.ien.edu.sa

٣-٢ طَرْحُ الصِّفْرِ وَطَرْحُ الْكُلِّ

أَسْتَعِدُّ

فِكْرَةُ الدَّرْسِ

أَطْرَحُ الصِّفْرَ مِنْ عَدَدٍ، وَأَطْرَحُ عَدَدًا مِنْ نَفْسِهِ.

يُمْكِنُ أَنْ أَجِدَ الْفَرْقَ بَيْنَ عَدَدَيْنِ بِالطَّرْحِ.

أَجِدُ عَدَدَ الضَّفَادِعِ الَّتِي بَقِيَتْ:

أَطْرَحُ الْكُلَّ

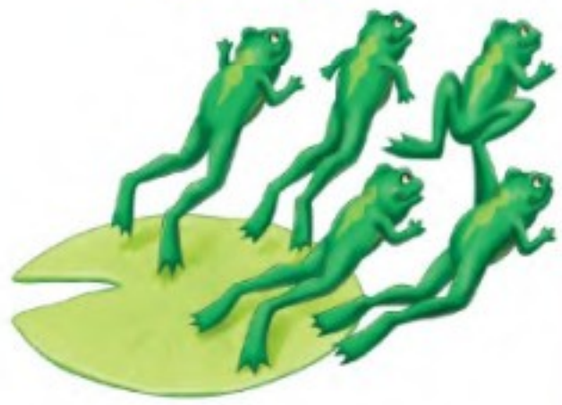

٥ − ٥ = ٠

لَمْ يَبْقَ أَيُّ ضِفدَعٍ (٠ ضِفْدَع)

أَطْرَحُ صِفْرًا

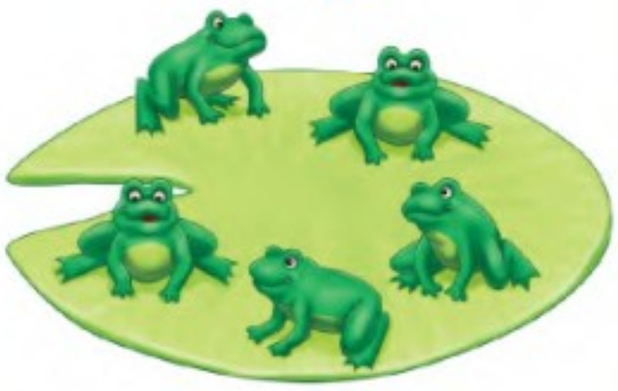

٥ − ٠ = ٥

بَقِيَتْ ٥ ضَفادِعَ

أَتَأَكَّدُ

أَجِدُ ناتِجَ الطَّرْحِ:

١) ٣ − ٣ = ٠

٣ − ٠ = ٣

٢) ٢ − ٠ = ٢

٢ − ٢ = ٠

٣) ٦ − ٦ = ٠

٦ − ٠ = ٦

٤)
٩ − ٠ = ٩
٩ − ٩ = ٠

٥)
٤ − ٤ = ٠
٤ − ٠ = ٤

٦)
٧ − ٧ = ٠
٧ − ٠ = ٧

٧) **أَتَحَدَّثُ** كَيْفَ أَعْرِفُ أَنَّ ٨ − ٨ = ٠ وَأَنَّ ٨ − ٠ = ٨؟

عندما نطرح العدد من نفسه يكون الباقي صفر ، وإذا طرحنا الصفر من العدد يكون الناتج العدد نفسه.

وزارة التعليم
Ministry of Education
2022 - 1444

60-81.indd 64 موقع واجباتي 27/03/2022 9:28 PM

موقع واجباتي

أَتَذَكَّرُ

عِنْدَمَا أَطْرَحُ الصِّفْرَ مِنْ أَيِّ عَدَدٍ فَإِنَّ نَاتِجَ الطَّرْحِ هُوَ العَدَدُ نَفْسُهُ.

أَتَدَرَّبُ

أَجِدُ ناتِجَ الطَّرْحِ، ثُمَّ أُحَوِّطُ المَسْأَلَةَ الَّتِي نَاتِجُ الطَّرْحِ فِيهَا يُسَاوِي صِفْرًا:

٨) ٩ − ٣ = ٦

٩) ٨ − ١ = ٧

١٠) ٨ − ٣ = ٥

١١) ٤ − ٤ = ٠

١٢) ٧ − ٣ = ٤

١٣) ٣ − ١ = ٢

١٤) ٨ − ٨ = ٠

١٥) ٦ − ٠ = ٦

١٦) ٥ − ٥ = ٠

١٧) ٩ − ١ = ٨

١٨) ٣ − ٢ = ١

١٩) ١ − ١ = ٠

٢٠) ٨ − ٠ = ٨

٢١) ٥ − ٠ = ٥

مسائلُ مهاراتِ التفكيرِ العُليا

٢٢)

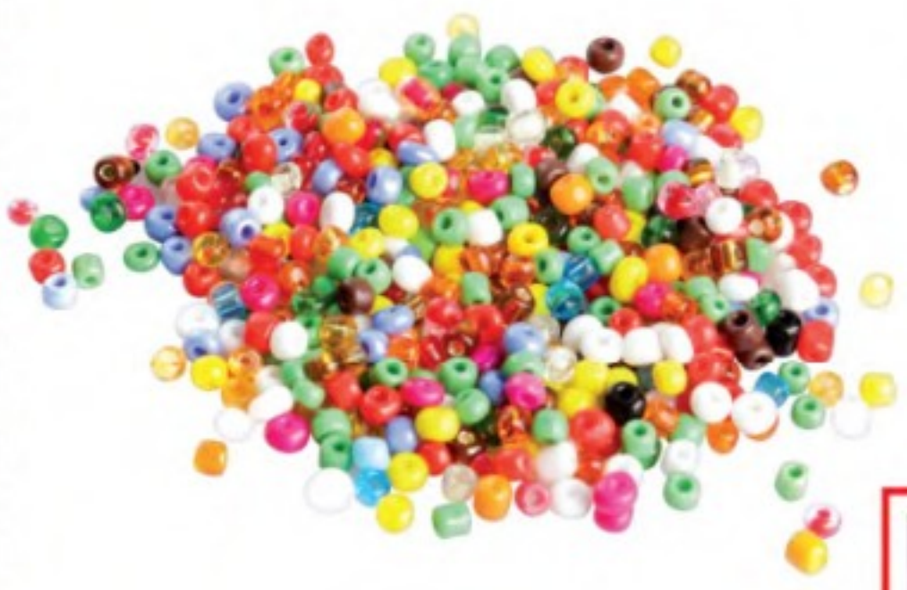

الجَبْرُ: مَعَ سَعِيدٍ ١٢ خَرَزَةً. أَضَاعَ بَعْضًا مِنْهَا وَبَقِيَ مَعَهُ ٧ خَرَزَاتٍ. أُحَوِّطُ جُمْلَةَ الطَّرْحِ الَّتِي تُبَيِّنُ عَدَدَ الْخَرَزَاتِ الَّتِي أَضَاعَها سَعِيدٌ.

١٢ − ٥ = ٧ أم ١٢ − ٧ = ٥

٢٣) كَمْ خَرَزَةً أَضَاعَ سَعِيدٌ؟ ٥ خَرَزَاتٍ

نشاطٌ منزليٌّ

اطلب إلى طفلك أن يمثّل ٥ − ٥ و ٥ − ٠ باستعمال أشياء صغيرةٍ.

60-81.indd 65 موقع واجباتي 01/04/2022 11:16 PM

موقع واجباتي

رابط الدرس الرقمي

www.ien.edu.sa

٣-٣ الطَّرْحُ بِاسْتِعْمَالِ حَقَائِقِ جَمْعِ الْعَدَدِ وَنَفْسِهِ

أَسْتَعِدُّ

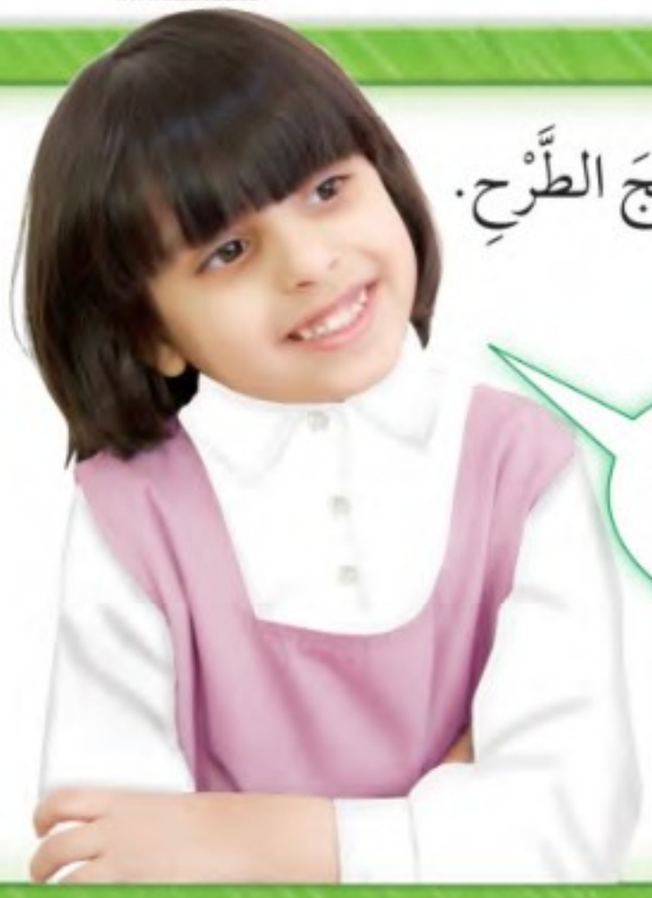

فِكْرَةُ الدَّرْسِ

أَطْرَحُ بِاسْتِعْمالِ حَقائِقِ جَمْعِ الْعَدَدِ وَنَفْسِهِ.

أَسْتَعْمِلُ حَقَائِقَ جَمْعِ العَدَدِ وَنَفْسِهِ لِأَجِدَ نَاتِجَ الطَّرْحِ.

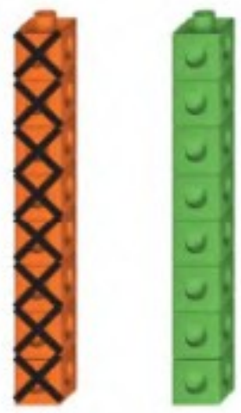

أَجِدُ النَّاتِجَ ١٦ − ٨

أَعْرِفُ أَنَّ ٨ + ٨ = ١٦

إِذَنْ: ١٦ − ٨ = ٨

أَتَأَكَّدُ

أَجِدُ نَاتِجَ الطَّرْحِ مُسْتَعِينًا بِحَقائِقِ جَمْعِ الْعَدَدِ وَنَفْسِهِ، وَمُسْتَعْمِلاً المُكَعَّبَاتِ:

١

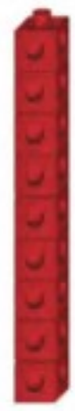

٩ + ٩ = ١٨

١٨ − ٩ = ٩

٢

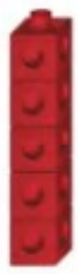

٥ + ٥ = ١٠

١٠ − ٥ = ٥

٣

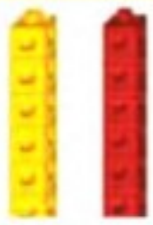

٦ + ٦ = ١٢

١٢ − ٦ = ٦

٤

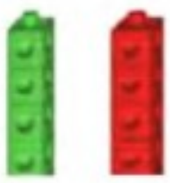

٤ + ٤ = ٨

٨ − ٤ = ٤

٥

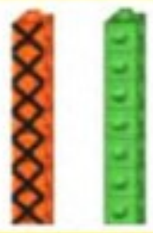

١٤ − ٧ = ٧

٦

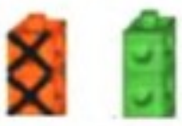

٤ − ٢ = ٢

٧ **أَتَحَدَّثُ** كَيْفَ أَسْتَفِيدُ مِنْ حَقائِقِ جَمْعِ الْعَدَدِ وَنَفْسِهِ فِي عَمَلِيَّةِ الطَّرْحِ؟

معرفتي لحقائق جمع العدد ونفسه تساعدني على إيجاد ناتج عملية الطرح بسهولة.

Ministry of Education
2022 - 1444

60-81.indd 66 موقع واجباتي 27/03/2022 9:28 PM

موقع واجباتي
يدويات

أَتَدَرَّبُ

أَجِدُ النَّاتِجَ مُسْتَعْمِلاً المُكَعَّباتِ، ثُمَّ أُحوِّطُ المَسْأَلَةَ الَّتي أَسْتَعْمِلُ فِيهَا حَقائِقَ جَمْعِ العَدَدِ وَنَفْسِهِ:

٨)

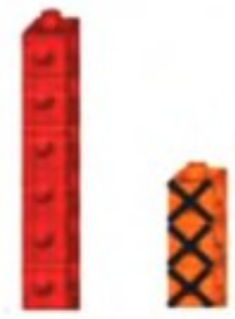

٩ − ٣ = ٦

٩)

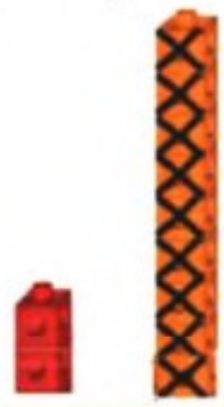

١١ − ٩ = ٢

١٠)

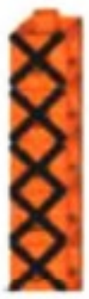

٥ − ٥ = ٠

١١)

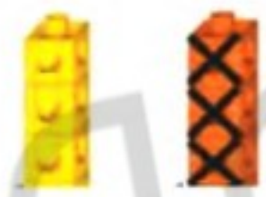

٦ − ٣ = ٣

١٢)

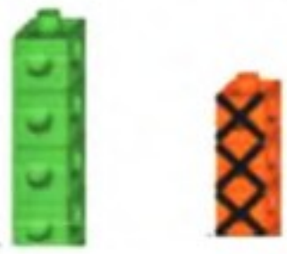

٧ − ٣ = ٤

١٣)

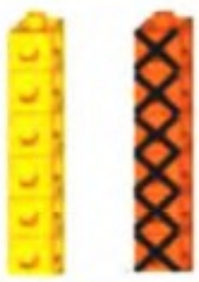

١٢ − ٦ = ٦

١٤)

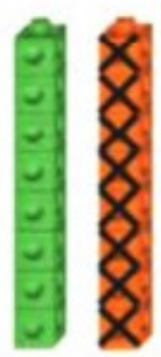

١٦
− ٨
٨

١٥)

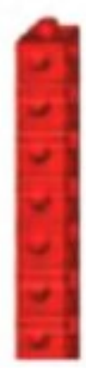

٧
− ٠
٧

١٦)

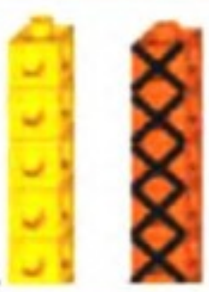

١٠
− ٥
٥

١٧)

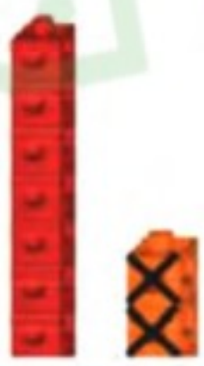

٩
− ٢
٧

١٨)

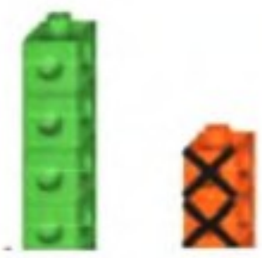

٦
− ٢
٤

١٩)

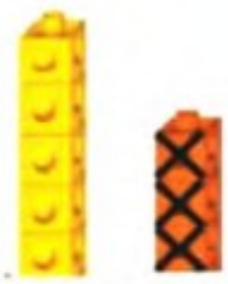

٨
− ٣
٥

٢٠)

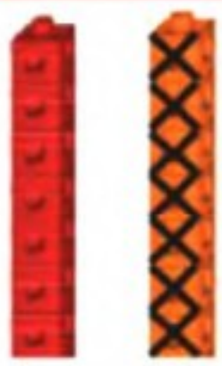

١٤
− ٧
٧

٢١)

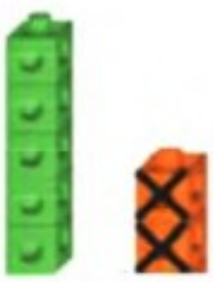

٧
− ٢
٥

موقع واجباتي
60-81.indd 67 27/03/2022 9:28 PM

موقع واجباتي
يدويات

مِلَفُّ الْبَيَانَاتِ

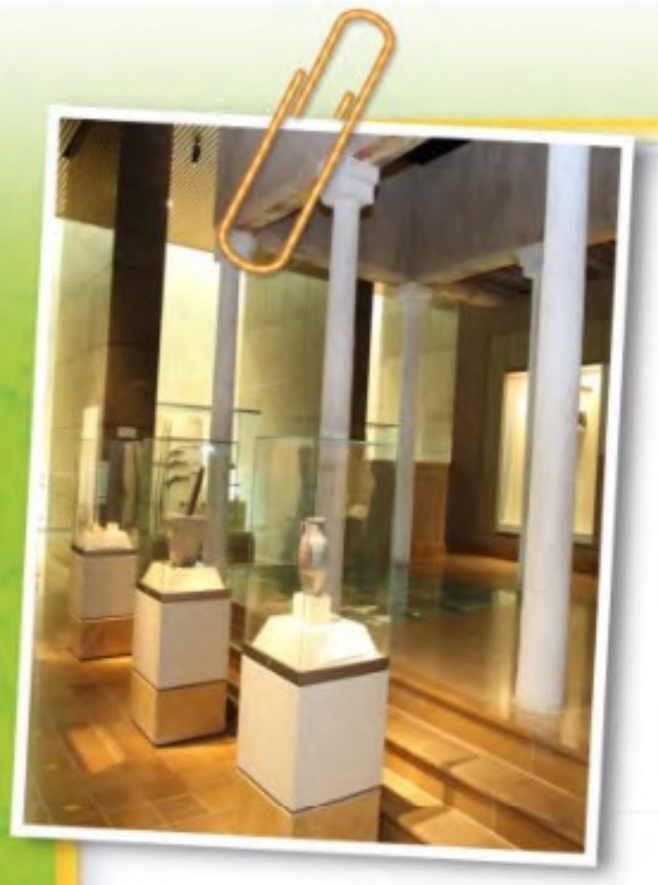

يُعَدُّ الْمُتْحَفُ الْوَطَنِيُّ بِمَدِينَةِ الرِّيَاضِ مَعْلَمًا بَارِزًا تَتَنَوَّعُ فِيهِ الْمَعْرُوضَاتُ مِنْ قِطَعٍ أَثَرِيَّةٍ، وَوَثَائِقَ تَعْكِسُ تَارِيخَ الْجَزِيرَةِ الْعَرَبِيَّةِ.

٢٢ اِصْطَفَّ ١٨ شَخْصًا لِلدُّخُولِ إِلَى الْمُتْحَفِ. إِذَا دَخَلَ ٩ أَشْخَاصٍ مِنْهُمْ، فَمَا عَدَدُ الأَشْخَاصِ الَّذِينَ مَا زَالُوا يَنْتَظِرُونَ؟ أَكْتُبُ جُمْلَةً عَدَدِيَّةً لِأَحُلَّ الْمَسْأَلَةَ.

١٨ ..... − ٩ ..... = ٩ ..... أَشْخَاصٍ

نشاطٌ منزليٌّ:

اذكر لطفلك حقيقةً من حقائق جمع العدد وَنفسه، ثمّ اطلب إليه أن يذكر مسألة طرحٍ يستعمل فيها تلك الحقيقة.

وزارة التعليم
Ministry of Education
2022 - 1444

60-81.indd 67 موقع واجباتي 27/03/2022 9:28 PM

موقع واجباتي

٣ ـ ٤

أَحُلُّ الْمَسْأَلَةَ

أُخَمِّنُ وَأَتَحَقَّقُ

رابط الدرس الرقمي

www.ien.edu.sa

فِكْرَةُ الدَّرْسِ

أَحُلُّ الْمَسْأَلَةَ بِالتَّخْمِينِ وَالتَّحَقُّقِ.

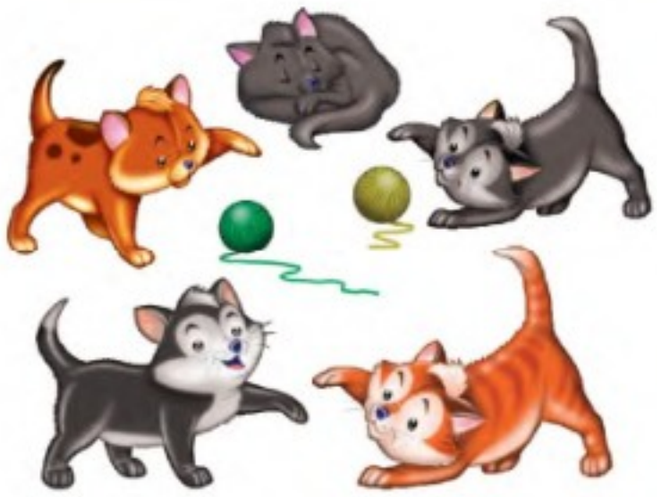

فِي حَدِيقَةِ الحَيَوَانَاتِ ٩ قِطَطٍ بَرِّيَّةٍ، بَعْضُهَا بُنِّيُّ اللَّوْنِ، وَبَعْضُهَا الآخَرُ أَسْوَدُ. إِذَا كَانَ عَدَدُ القِطَطِ السَّوْدَاءِ أَكْثَرَ مِنْ عَدَدِ القِطَطِ البُنِّيَّةِ بِثَلاثِ قِطَطٍ، فَمَا عَدَدُ القِطَطِ مِنْ كُلِّ لَوْنٍ؟

أَفْهَمُ

مَا الْمَطْلُوبُ مِنَ الْمَسْأَلَةِ؟ أُحَوِّطُهُ.

ما عدد القطط من كل لون ؟

أُخَطِّطُ

كَيْفَ سَأَحُلُّ الْمَسْأَلَةَ؟ **أحل المسألة بالتخمين والتحقق .**

أَحُلُّ

سَأَحُلُّ الْمَسْأَلَةَ بِالتَّخْمِينِ وَالتَّحَقُّقِ.

قطط بنية	قطط سوداء	المجموع
١	٤	٥
٢	٥	٧
٣	٦	٩

هُنَاكَ ..... ٣ ..... قِطَطٍ بُنِّيَّةٍ وَ ..... ٦ ..... قِطَطٍ سَوْدَاءَ.

أَتَحَقَّقُ

أَعُودُ وَأَتَحَقَّقُ. هَلْ إِجَابَتِي مَعْقُولَةٌ؟ **نعم ٣ + ٦ = ٩ قطط .**

وزارة التعليم
Ministry of Education
2022 - 1444

60-81.indd 68 موقع واجباتي 27/03/2022 9:28 PM

موقع واجباتي

أَتَذَكَّرُ
أَفْهَمُ
أَخَطِّطُ
أَحُلُّ
أَتَحَقَّقُ

أُحَاوِلُ

أَحُلُّ الْمَسْأَلَةَ بِالتَّخْمِينِ وَالتَّحَقُّقِ

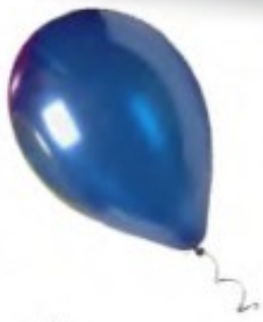

١ أَعْطَى سَالِمٌ ١٣ بَالُونًا مُلَوَّنًا لِأَخِيهِ وَأُخْتِهِ. إِذَا أَعْطَى أَخَاهُ ٣ بَالُونَاتٍ أَكْثَرَ مِمّا أَعْطَى أُخْتَهُ، فَكَمْ بَالُونًا أَعْطَى أَخَاهُ، وَكَمْ بَالُونًا أَعْطَى أُخْتَهُ؟

٨ بَالُونَاتٍ لِأَخِيهِ، وَ ٥ بَالُونَاتٍ لِأُخْتِهِ

أَفْهَمُ :

المعطيات : أعطى سالم ١٣ بالوناً ملوناً لأخيه وأخته ، أعطى أخاه ٣ بالونات أكثر من أخته.

المطلوب : كم بالوناً أعطى سالم أخاه ، وكم أعطى أخته ؟

أَخَطِّطُ :

أحل المسألة بالتخمين والتحقق.

أَحُلُّ :

الأخ	الأخت	المجموع
٤	١	٥
٥	٢	٧
٦	٣	٩
٧	٤	١١
٨	٥	١٣

٨ + ٥ = ١٣ بالوناً

أَتَحَقَّقُ :

إذا أعطى سالم أخته ٥ بالونات ، وأعطى أخاه ٣ بالونات أكثر من أخته أي ٥ + ٣ = ٨ بالونات ، وبما أن ٨ + ٥ = ١٣ إذاً الإجابة معقولة .

Ministry of Education
2022 - 1444

60-81.indd 69
موقع واجباتي

موقع واجباتي

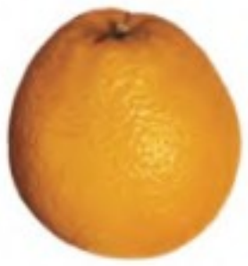

٢ يَبِيعُ مَحَلُّ الْبُرْتُقَالَ فِي أَكْيَاسٍ مُخْتَلِفَةِ الأَحْجَامِ؛ فَبَعْضُهَا يَحْوِي ٤ بُرْتُقَالَاتٍ، وَبَعْضُهَا ٨ ، وبَعْضُهَا الآخَرُ ١٠ . فَإِذَا اشْتَرَى سَعْدٌ كِيسَيْنِ مجْمُوعُ مَا بِهِمَا ١٢ بُرْتُقَالَةً، فَمَا الْكِيسَانِ اللَّذَانِ اشْتَرَاهُمَا؟

كِيسٌ يَحْتَوِي عَلَى ٤ بُرْتُقَالَاتٍ، وَكِيسٌ يَحْتَوِي عَلَى ٨ بُرْتُقَالَاتٍ

أَفْهَمُ:

المعطيات : بعض أكياس البرتقال تحتوي على ٤ برتقالات ، وبعضها ٨ ، وبعضها الآخر ١٠ ، اشترى كيسين مجموع ما بهما ١٢ برتقالة.

المطلوب : ما الكيسان اللذان اشتراهما سعد ؟

أُخَطِّطُ:

أحل المسألة بالتخمين والتحقق .

أَحُلُّ:

الكيس الأول	الكيس الثاني	المجموع
٤	٨	١٢
٤	١٠	١٤
٨	١٠	١٨

٤ + ٨ = ١٢ برتقالة

أَتَحَقَّقُ:

الإجابة معقولة : ٤ + ٨ = ١٢

موقع واجباتي

60-81.indd 69 موقع واجباتي

موقع واجباتي

أَتَدَرَّبُ

أَحُلُّ الْمَسْأَلَةَ بِالتَّخْمِينِ وَالتَّحَقُّقِ

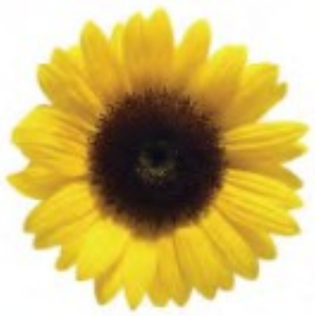

٣ تُعْرَضُ زُهُورُ تَبَّاعِ الشَّمْسِ لِلْبَيْعِ فِي بَاقَاتٍ مُخْتَلِفَةِ الأَحْجَامِ؛
تَحْوِي الْوَاحِدَةُ مِنْهَا: ٧ أَوْ ٩ أَوْ ١١ زَهْرَةً.
إِذَا أَرَادَ مَحْمُودٌ أَنْ يُهْدِيَ لِأُمِّهِ ١٦ زَهْرَةً، فَأَيُّ الْبَاقَتَيْنِ يَجِبُ أَنْ يَشْتَرِيَ؟

بَاقَةٌ تَحْتَوِي عَلَى ..٧.. زُهُورٍ، وَبَاقَةٌ تَحْتَوِي عَلَى ..٩.. زُهُورٍ

أَفْهَمُ:

المعطيات : تعرض زهور تباع الشمس للبيع في باقات مختلفة الأحجام تحوي الواحدة منها : ٧ أو ٩ أو ١١ زهرة ، أراد محمود أن يهدي لأمه ١٦ زهرة .

المطلوب : أي الباقتين يجب أن يشتري ؟

أُخَطِّطُ:

أحل المسألة بالتخمين والتحقق .

أَحُلُّ:

الباقة الأولى	الباقة الثانية	المجموع
٧	٩	١٦
٧	١١	١٨
٩	١١	٢٠

٧ + ٩ = ١٦ زهرات

أَتَحَقَّقُ:

الإجابة معقولة : ٧ + ٩ = ١٦

60-81.indd 69
موقع واجباتي

موقع واجباتي

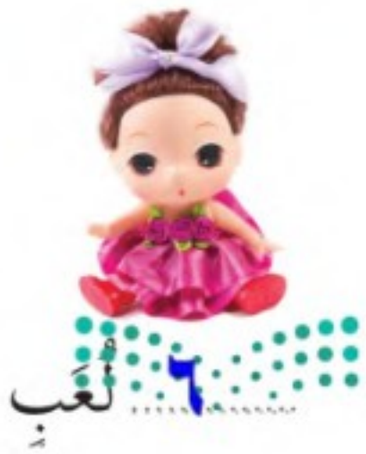

٤ عِنْدَ مَنالَ ١٨ لُعْبَةً وَ٣ صَنادِيقَ.
إِذَا وَزَّعَتِ اللُّعَبَ بِالتَّسَاوِي فِي الصَّنَادِيقِ الثَّلاثَةِ،
فَكَمْ لُعْبَةً وَضَعَتْ فِي الصُّنْدُوقِ الْوَاحِدِ؟

أَفْهَمُ:

المعطيات : عند منال ١٨ لعبة و ٣ صناديق ، إذا وزعت اللعب بالتساوي في الصناديق الثلاثة.

المطلوب : كم لعبة وضعت في الصندوق الواحد ؟

أُخَطِّطُ:

أحل المسألة بالتخمين والتحقق .

أَحُلُّ:

الصندوق الأول	الصندوق الثاني	الصندوق الثالث	المجموع
١	١	١	٣
٢	٢	٢	٦
٣	٣	٣	٩
٤	٤	٤	١٢
٥	٥	٥	١٥
٦	٦	٦	١٨

٦ + ٦ + ٦ = ١٨ لعبة

أَتَحَقَّقُ:

الإجابة معقولة : ٦ + ٦ + ٦ = ١٨ لعبة .

نشاطٌ منزليٌّ

استعمل كرات لتمثل جملة طرح لطفلك، ثم اطلب إليه أن يمثل بالكرات جملة الجمع المترابطة معها.

60-81.indd 69 موقع واجباتي 27/03/2022 9:28 PM

موقع واجباتي

اِخْتِبارُ مُنْتَصَفِ الفَصْلِ

الدُّرُوسُ ١ - ٤

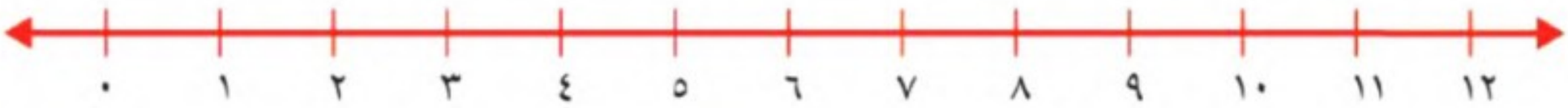

أَطْرَحُ بِالْعَدِّ التَّنَازُلِيِّ مُسْتَعملاً خَطَّ الأَعْدَادِ:

١ ٧ − ٣ = ٤

٢ ١٢ − ٣ = ٩

٣ ١١ − ٢ = ٩

٤ ٩ − ٠ = ٩

أَجِدُ نَاتِجَ الطَّرْحِ، ثُمَّ أُحَوِّطُ المَسْأَلَةَ الَّتي نَاتِجُ الطَّرْحِ فِيهَا يُساوِي صِفْرًا:

٥
٧
− ٣
٤

٦
٣
− ٣
٠

٧
١٠
− ٥
٥

٨
٨
− ٨
٠

أَجِدُ النَّاتِجَ مُسْتَعْمِلًا المُكَعَّباتِ، ثُمَّ أُحَوِّطُ المَسْأَلَةَ الَّتي اسْتَعْمَلْتُ فيهَا حَقَائِقَ جَمْعِ الْعَدَدِ ونَفْسِهِ:

٩ ٦ − ٣ = ٣

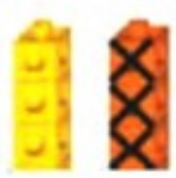

١٠ ٥ − ٥ = ٠

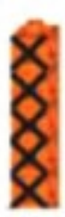

١١ ١٦ − ٨ = ٨

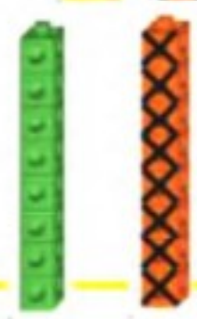

١٢ ٨ − ٤ = ٤

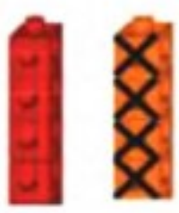

١٣ مَعَ مَنَالَ ١٢ ريالًا، إِذَا أَعْطَتْ أُخْتَهَا ٦ رِيالاتٍ، فَكَمْ رِيالًا بَقِيَ مَعَ مَنَالَ؟ أَكْتُبُ جُمْلَةً عَدَدِيَّةً لِأَحُلَّ المَسْأَلَةَ.

١٢ − ٦ = ٦

رِيالات = ٦

وزارة التعليم
Ministry of Education
2022 - 1444

60-81.indd 70 موقع واجباتي 27/03/2022 9:28 PM

موقع واجباتي

مُراجَعَةٌ تَراكُمِيَّةٌ
الفُصُولُ ١ - ٣

أَجِدُ نَاتِجَ الْجَمْعِ:

١) ١ + ٩ + ٢ = ١٢

٢) ٤ + ٣ + ٣ = ١٠

٣) ٦ + ٧ + ٦ = ١٩

٤) ٦ + ٨ + ٤ = ١٨

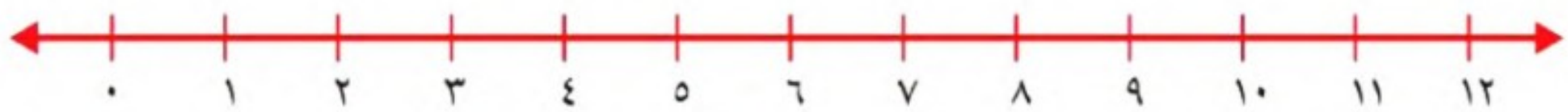

أَطْرَحُ بِالْعَدِّ التَّنَازُلِيِّ مُسْتَعملاً خَطَّ الأَعْدَادِ:

٥) ٨ − ٣ = ٥

٦) ٥ − ٢ = ٣

٧) ٩ − ١ = ٨

٨) ٤ − ٣ = ١

أَجِدُ نَاتِجَ الْجَمْعِ:

٩) ٧٠ + ٩ = ٧٩

١٠) ٣٠ + ٤ = ٣٤

١١) أُحَوِّطُ القيمَةَ المَنْزِليَّةَ لِلرَّقْمِ ٢ فِي العَدَدِ سَبْعٍ وَعشرِينَ:

٧٠ ٧ **٢٠** ٢

أُقارِنُ بَيْنَ كُلِّ عَدَدَيْنِ، وأَكتُبُ (> ، < ، =) في ◯ :

١٢) ٨٣ < ٢١

١٣) ٨٢ = ٨٢

١٤) ٤٩ < ٩٤

١٥) ٦١ > ١٦

١٦) كَتَبَ فَهْدٌ ٣٠، ٣٤، ٣٨، ٤٢، مَا العَدَدُ المَفْقُودُ الَّذي يَجْعَلُ هَذِهِ الأَعْدادَ تُشَكِّلُ نَمَطًا؟

العَدَدُ المَفْقودُ هُوَ ٣٤.

وزارة التعليم
Ministry of Education
2022 - 1443

موقع واجباتي
60-81.indb 71 27/03/2022 9:28 PM

موقع واجباتي

رابط الدرس الرقمي

www.ien.edu.sa

٣-٥ الْعَلاقَةُ بَيْنَ الْجَمْعِ وَالطَّرْحِ

أَسْتَعِدُّ

فِكْرَةُ الدَّرْسِ

أَطْرَحُ مُسْتَعْمِلاً حَقَائِقَ الْجَمْعِ.

المُفْرَدَاتُ

الْحَقَائِقُ المُتَرَابِطَةُ

الْعَكْسُ

أَسْتَعْمِلُ حَقَائِقَ الجَمْعِ لِأَجِدَ نَاتِجَ الطَّرْحِ.

تَشْتَرِكُ **الحَقَائِقُ المُتَرَابِطَةُ** فِي الأَعْدَادِ نَفْسِهَا.

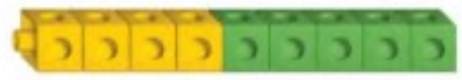

٥ + ٤ = **٩**

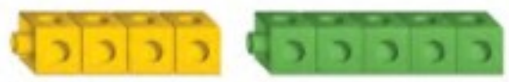

٩ − ٤ = **٥**

٩ − ٥ = **٤**

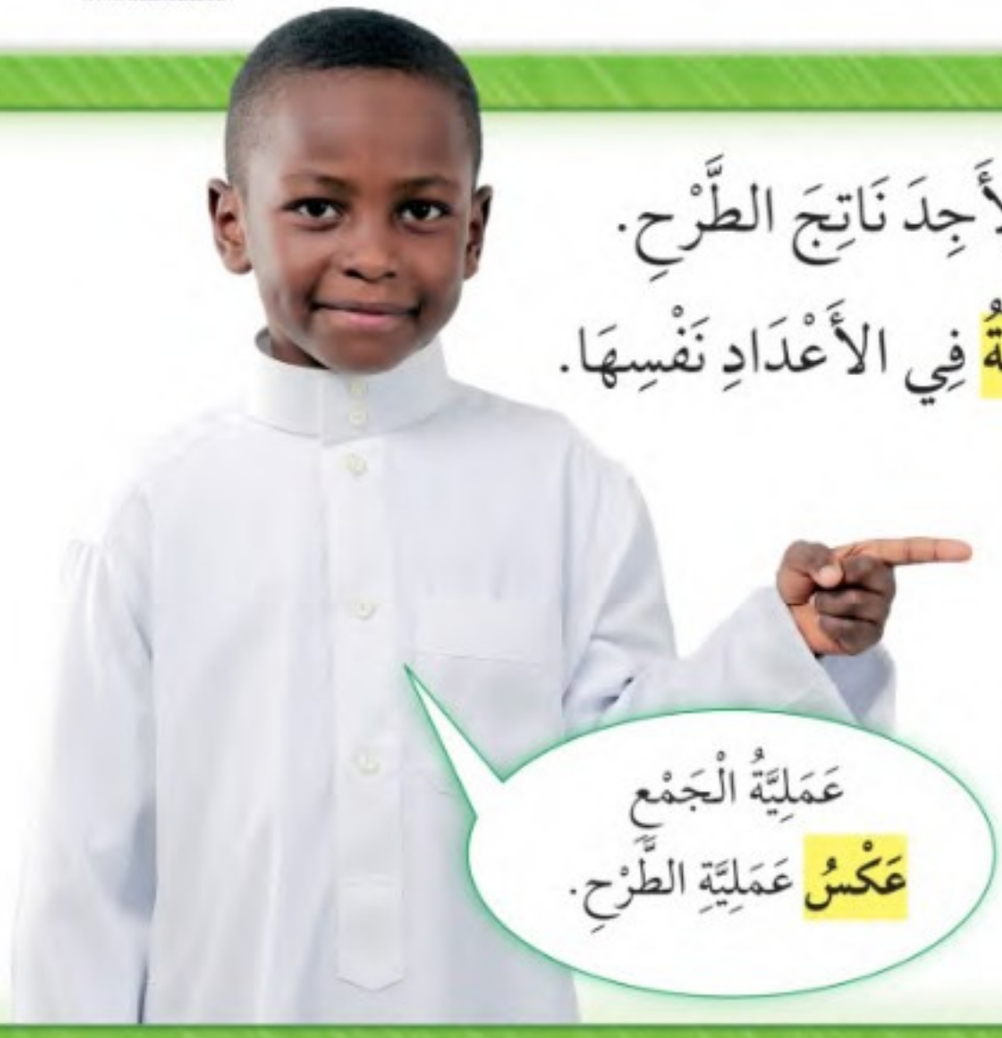

أَتَأَكَّدُ

أَجِدُ نَاتِجَ الطَّرْحِ مُسْتَعْمِلًا حَقَائِقَ الْجَمْعِ:

١

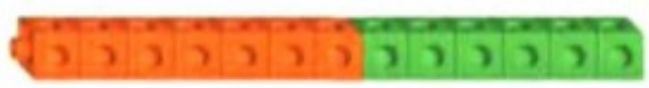

٦ + ٧ = **١٣** ١٣ − ٦ = **٧**

١٣ − ٧ = **٦**

٢

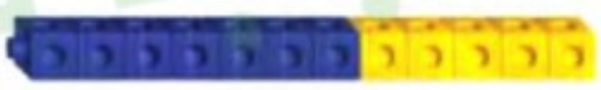

٥ + ٧ = **١٢** ١٢ − ٧ = **٥**

١٢ − ٥ = **٧**

٣

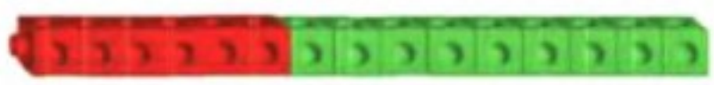

٩ + ٦ = **١٥** ١٥ − ٦ = **٩**

١٥ − ٩ = **٦**

٤

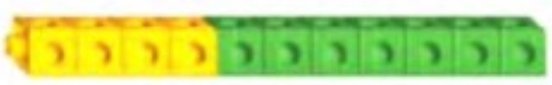

٧ + ٤ = **١١** ١١ − ٤ = **٧**

١١ − ٧ = **٤**

٥ **أَتَحَدَّثُ** ما الْعَلاقَةُ بَيْنَ عَمَلِيَّتَيِ الْجَمْعِ وَالطَّرْحِ؟

هما عمليتان متعاكستان تلغي كل واحدة منهما الأخرى.

وزارة التعليم
Ministry of Education
2020 - 1442

60-81.indd 72 موقع واجباتي 27/03/2022 9:29 PM

موقع واجباتي

أَتَدَرَّبُ

أَجِدُ نَاتِجَ الطَّرْحِ مُسْتَعْمِلًا حَقَائِقَ الجَمْعِ:

أَتَذَكَّرُ
أَسْتَعْمِلُ الأَعْدَادَ نَفْسَهَا فِي الحَقَائِقِ المُتَرَابِطَةِ.

٦	٨ + ٩ = ١٧	١٧ − ٨ = ٩	٧	٩ + ٦ = ١٥	١٥ − ٩ = ٦	٨	٩ + ٥ = ١٤	١٤ − ٥ = ٩
٩	٧ + ٦ = ١٣	١٣ − ٦ = ٧	١٠	٨ + ٤ = ١٢	١٢ − ٨ = ٤	١١	٨ + ٧ = ١٥	١٥ − ٧ = ٨

١٢ ٧ + ٩ = ١٦
١٦ − ٩ = ٧
١٦ − ٧ = ٩

١٣ ٥ + ٦ = ١١
١١ − ٦ = ٥
١١ − ٥ = ٦

١٤ ٦ + ٨ = ١٤
١٤ − ٨ = ٦
١٤ − ٦ = ٨

١٥ ٨ + ٥ = ١٣
١٣ − ٥ = ٨
١٣ − ٨ = ٥

أَحُلُّ المَسْأَلَةَ

الحِسُّ العَدَدِيُّ: أُحَوِّطُ جُمْلَةَ الطَّرْحِ الَّتِي أَسْتَعْمِلُهَا لِلتَّحَقُّقِ مِنْ عَمَلِيَّةِ الجَمْعِ:

١٦ ٩ + ٤ = ١٣

١٣ − ١ = ١٢ | **١٣ − ٤ = ٩** | ١٠ − ٤ = ٦

١٧ ٧ + ٥ = ١٢

١٢ − ٤ = ٨ | ١٢ − ١ = ١١ | **١٢ − ٥ = ٧**

نشاطٌ منزليٌّ
اطلب إلى طفلك أن يكوّن جملة جمعٍ مستعملاً الملاعق، ثمّ اطلب إليه أن يكتب حقائق الطّرح المرتبطة بها.

وزارة التعليم
Ministry of Education
2022 - 1444

موقع واجباتي
60-81.indd 73 27/03/2022 9:29 PM

موقع واجباتي

٣-٦ الأَعْدادُ المَفْقُودَةُ

رابط الدرس الرقمي
www.ien.edu.sa

أَسْتَعِدُّ

فِكْرَةُ الدَّرْسِ

أَجِدُ عَدَدًا مَفْقُودًا فِي جُمْلَةِ جَمْعٍ مُسْتَعْمِلاً حَقَائِقَ الطَّرْحِ المُرْتَبِطَةُ بِهَا.

المُفْرَداتُ

الْعَدَدُ المَفْقُودُ

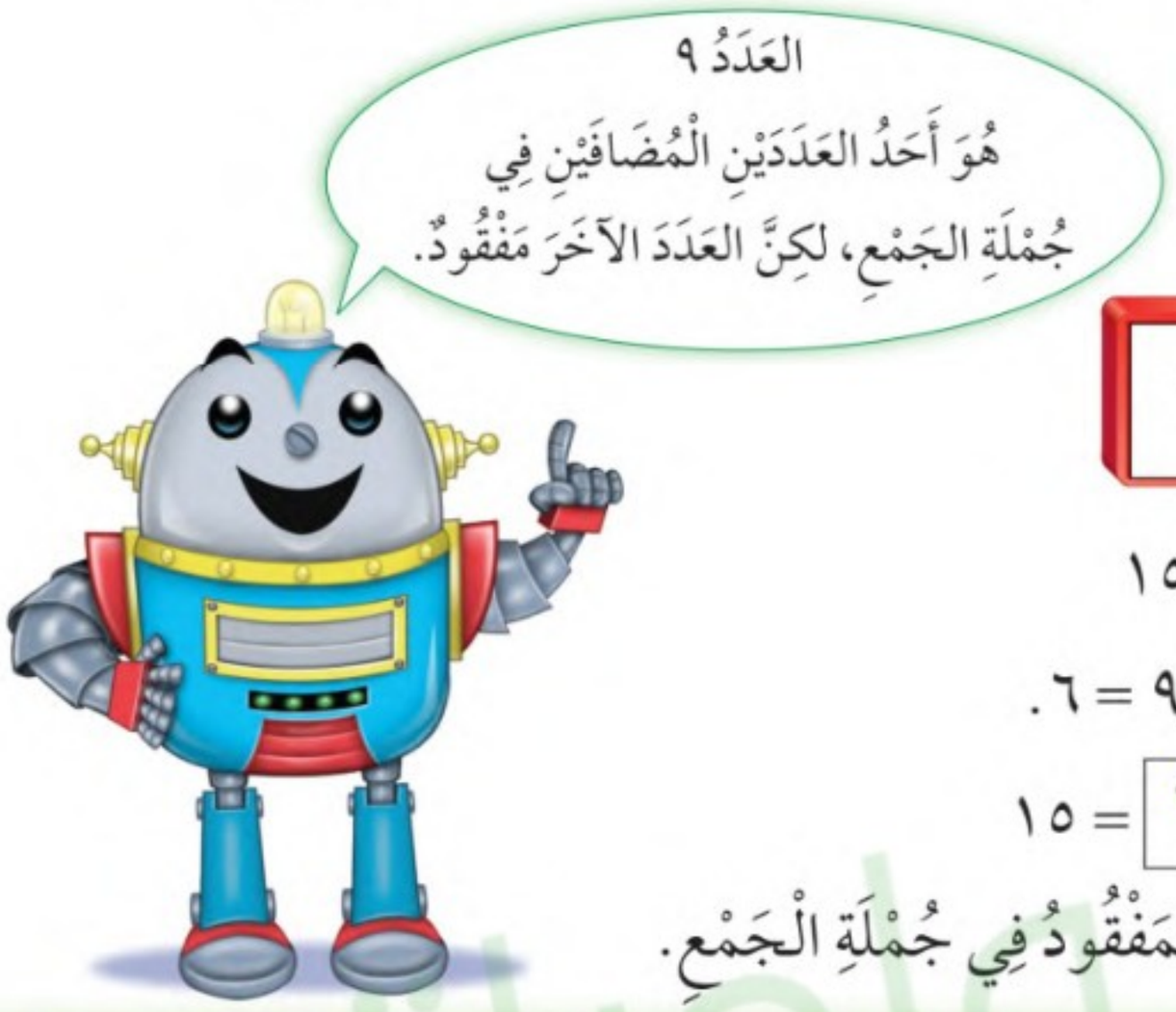

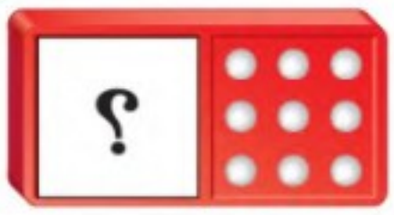

أَجِدُ **العَدَدَ المَفْقُودَ** فِي جُمْلَةِ الجَمْعِ مُسْتَعْمِلًا حَقِيقَةَ الطَّرْحِ المُرْتَبِطَةَ بِهَا.

٩ + ٦ = ١٥

أُفَكِّرُ: ١٥ − ٩ = ٦.

إِذَنْ: ٩ + ٦ = ١٥

٦ هُوَ الْعَدَدُ المَفْقُودُ فِي جُمْلَةِ الْجَمْعِ.

أَتَأَكَّدُ

أَجِدُ الْعَدَدَ المَفْقُودَ فِي جُمْلَةِ الْجَمْعِ مُسْتَعِينًا بِرَسْمِ النِّقَاطِ:

١

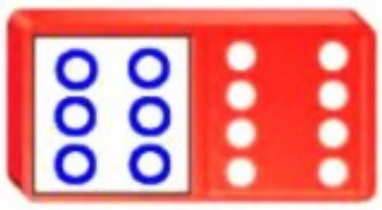

٨ + ٦ = ١٤ ١٤ − ٨ = ٦

٢

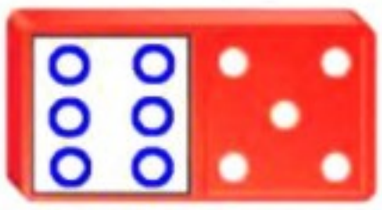

٥ + ٦ = ١١ ١١ − ٥ = ٦

٣

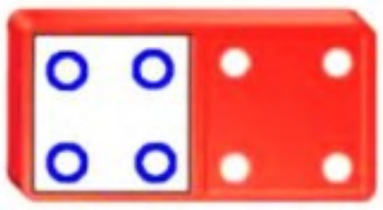

٤ + ٤ = ٨ ٨ − ٤ = ٤

٤

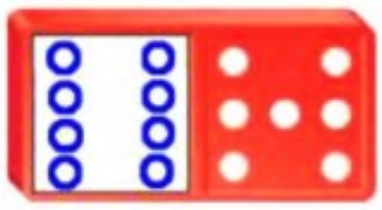

٧ + ٨ = ١٥ ١٥ − ٧ = ٨

٥ **أَتَحَدَّثُ** كَيْفَ أَجِدُ الْعَدَدَ المَفْقُودَ فِي جُمْلَةِ الْجَمْعِ ٥ + ٨ = ١٣؟

بما أن ١٣ ـ ٥ = ٨ إذاً ٥ + ٨ = ١٣ وبالتالي فإن العدد المفقود هو ٨

وزارة التعليم
Ministry of Education
2020 - 1442

60-81.indd 74 موقع واجباتي 01/04/2022 11:13 PM

موقع واجباتي

أَتَذَكَّرُ

١٤ − ٩ = ٥

وَ ٩ + ٥ = ١٤

حَقِيقَتَانِ مُتَرَابِطَتَانِ.

أَتَدَرَّبُ

أَجِدُ الْعَدَدَ المَفْقُودَ فِي جُمْلَةِ الْجَمْعِ:

٦

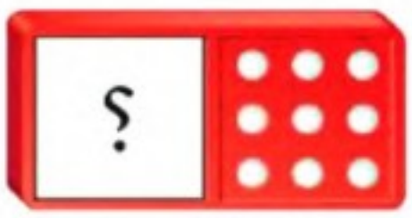

١٤ − ٩ = [٥]

٩ + [٥] = ١٤

٧

١٢ − ٦ = [٦]

[٦] + ٦ = ١٢

٨

٨ − ٧ = [١]

٧ + [١] = ٨

٩

١٢ − ٩ = [٣]

٩ + [٣] = ١٢

١٠

٧ − ٢ = [٥]

[٥] + ٢ = ٧

١١

١٥ − [٨] = ٧

٧ + [٨] = ١٥

١٢

٧ + [٧] = ١٤

[١٤] − ٧ = ٧

١٣

٩	١٨
[٩] +	[٩] −
١٨	٩

١٤

٦	١٣
[٧] +	[٧] −
١٣	٦

مسائلُ مهاراتِ التفكيرِ العُليا

١٥ **الجَبْرُ:** فِي الْحَدِيقَةِ ١١ طِفْلًا. إِذَا كَانَ ٥ مِنْهُمْ يَرْتَدُونَ قُمْصَانًا زَرْقَاءَ، وَ ٤ مِنْهُمْ يَرْتَدُونَ قُمْصَانًا بَيْضَاءَ، وَالْبَاقُونَ يَرْتَدُونَ قُمْصَانًا خَضْرَاءَ، فَكَمْ طِفْلًا يَرْتَدِي قَمِيصًا أَخْضَرَ؟

٥ + ٤ + [٢] = ١١

طفلان

نشاطٌ منزليٌّ

اسأل طفلك عن حقيقة الطّرح الّتي تساعده على إيجاد العدد المفقود في جملة الجمع: ٧ + [ ] = ١٥.

موقع واجباتي
60-81.indd 75 27/03/2022 9:29 PM

موقع واجباتي

٣-٧ الْحَقَائِقُ الْمُتَرَابِطَةُ

رابط الدرس الرقمي

www.ien.edu.sa

أَسْتَعِدُّ

فِكْرَةُ الدَّرْسِ

أُكَوِّنُ مَجْموعةَ الْحَقَائِقِ الْمُتَرَابِطَةِ.

الْمُفْرَداتُ

مَجْمُوعةُ الْحَقَائِقِ الْمُتَرَابِطَةِ

أَسْتَفِيدُ مِنْ حَقَائِقِ الجَمْعِ والطَّرْحِ لِأُكَوِّنَ الحَقَائِقَ المُتَرَابِطَةَ.

مَجْمُوعةُ الْحَقَائِقِ الْمُتَرَابِطَةِ

هِيَ مَجْمُوعةُ الْحَقَائِقِ التي تَرْبِطُ بَيْنَ ثَلاثَةِ أَعْدَادٍ.

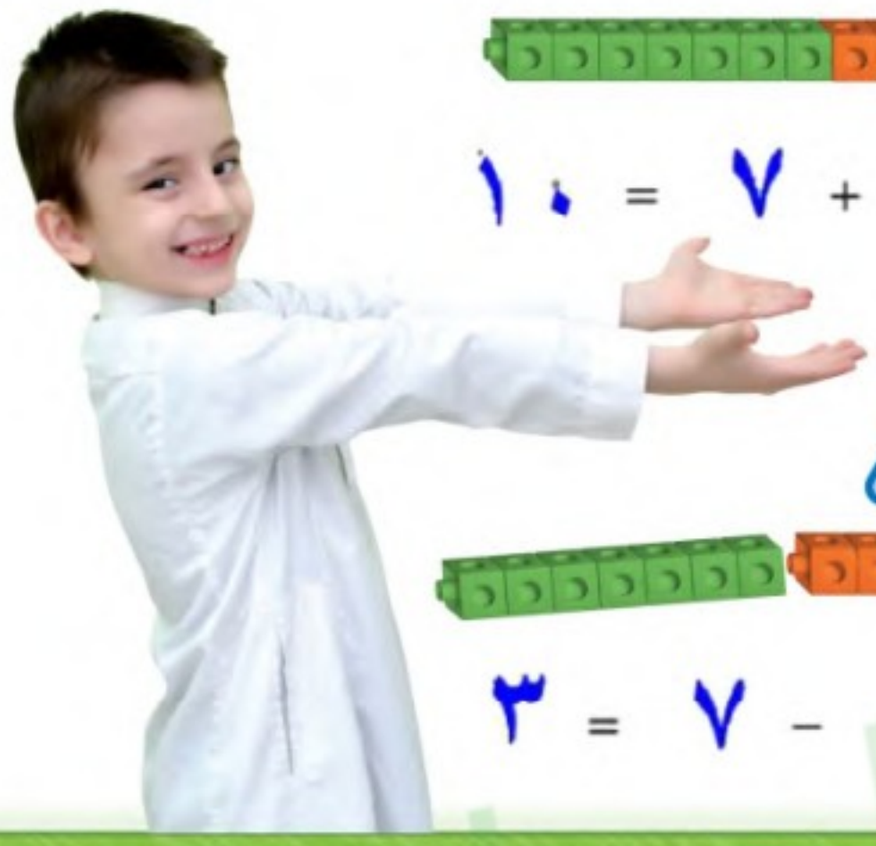

٧ + ٣ = ١٠ ٣ + ٧ = ١٠

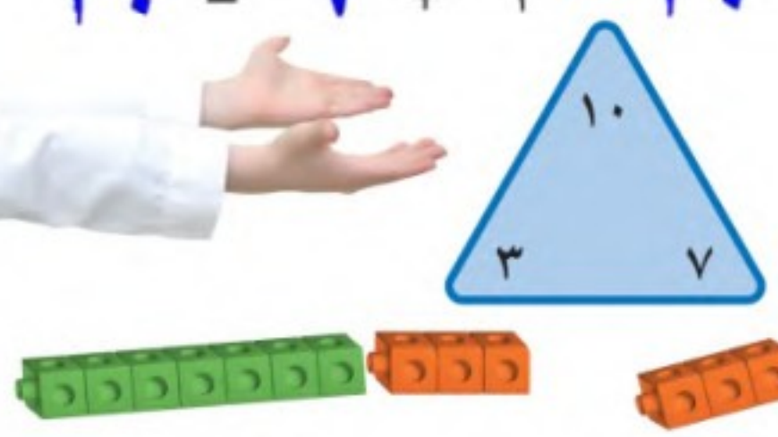

١٠ − ٣ = ٧ ١٠ − ٧ = ٣

أَتَأَكَّدُ

أَسْتَعْمِلُ ، وأُكْمِلُ الْحَقَائِقَ الْمُتَرَابِطَةَ:

١

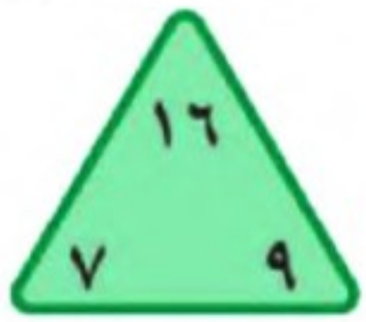

٧ + ٩ = ١٦ ١٦ − ٩ = ٧

٩ + ٧ = ١٦ ١٦ − ٧ = ٩

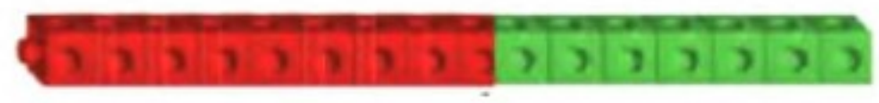

٧ + ٩ = ١٦

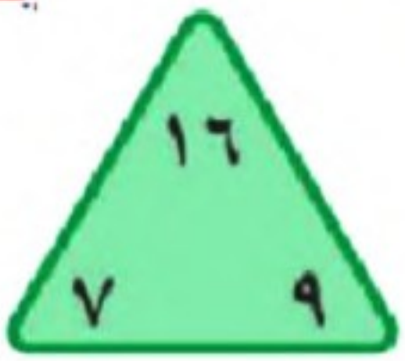

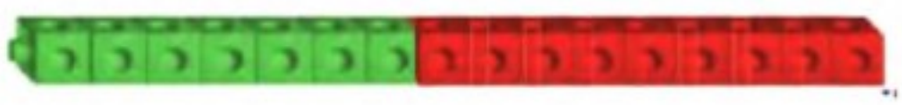

٩ + ٧ = ١٦

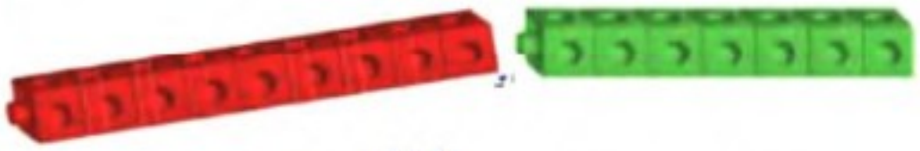

١٦ − ٩ = ٧

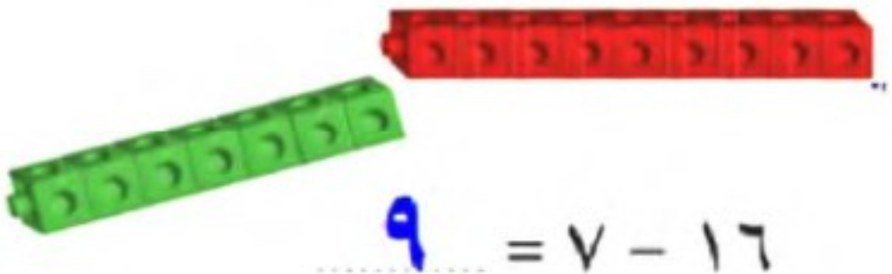

١٦ − ٧ = ٩

Ministry of Education
2022 - 1444

60-81.indd 76 موقع واجباتي 27/03/2022 9:29 PM

موقع واجباتي

٢

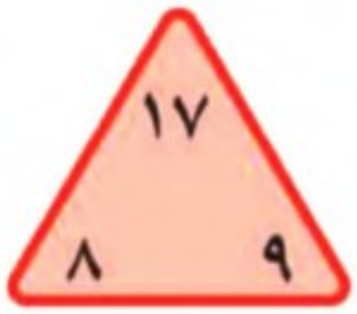

٩ + ٨ = ١٧ ١٧ − ٩ = ٨

٨ + ٩ = ١٧ ١٧ − ٨ = ٩

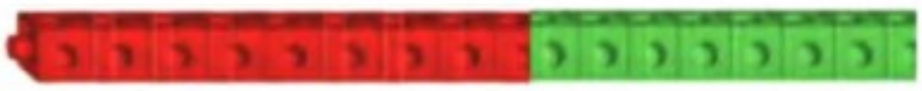

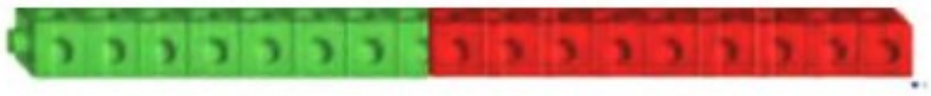

٩ + ٨ = ١٧

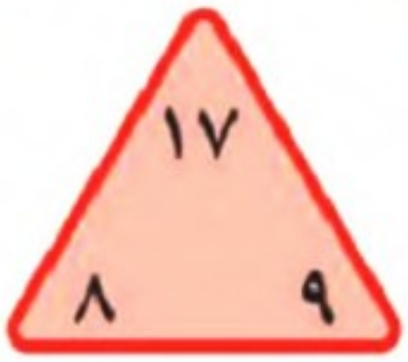

٨ + ٩ = ١٧

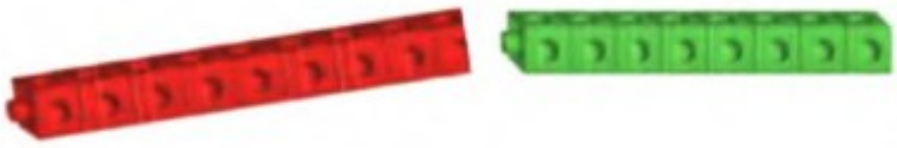

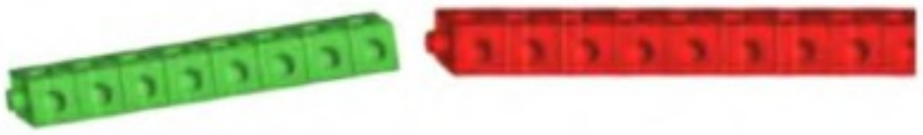

١٧ − ٩ = ٨

١٧ − ٨ = ٩

٣

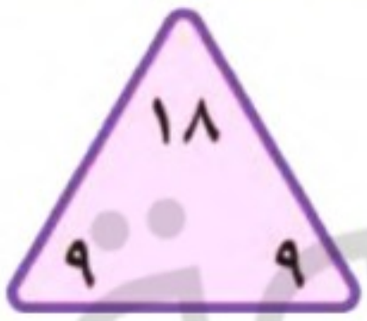

٩ + ٩ = ١٨ ١٨ − ٩ = ٩

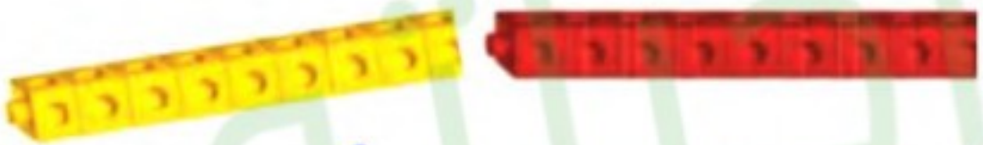

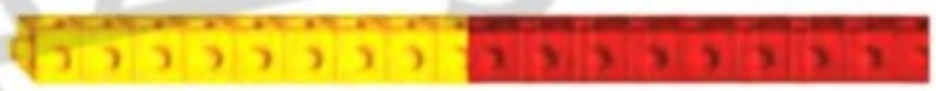

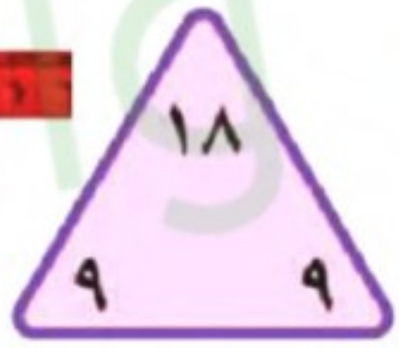

٩ + ٩ = ١٨

١٨ − ٩ = ٩

٤ **أَتَحَدَّثُ** لِمَاذَا اقْتَصَرَتِ الإِجَابَةُ فِي السُّؤَالِ ٣ عَلَى حَقِيقَتَيْنِ فَقَطْ؟

لأن العددين المضافين هما نفس العدد لذلك فإن حقيقتي الجمع حقيقة واحدة .

وزارة التعليم
Ministry of Education
2022 - 1444

60-81.indd 76 موقع واجباتي 27/03/2022 9:29 PM

موقع واجباتي
يدويات

أتدرَّبُ

أتذكّر
تَشْتَرِكُ الْحَقائِقُ المُتَرابِطَةُ بِالأَعْدادِ الثَّلاثَةِ نَفْسِها.

أَسْتَعْمِلُ ، وأُكْمِلُ الْحَقائِقَ المُتَرابِطَةَ:

٥

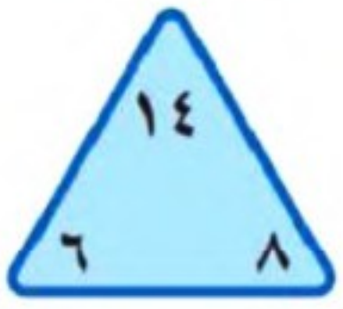

٨ + ٦ = ١٤ ١٤ − ٦ = ٨

٦ + ٨ = ١٤ ١٤ − ٨ = ٦

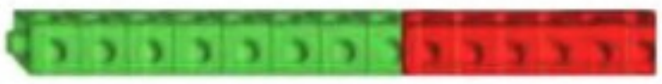

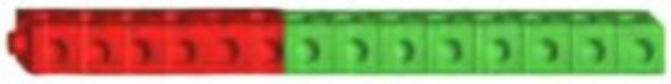

٨ + ٦ = ١٤

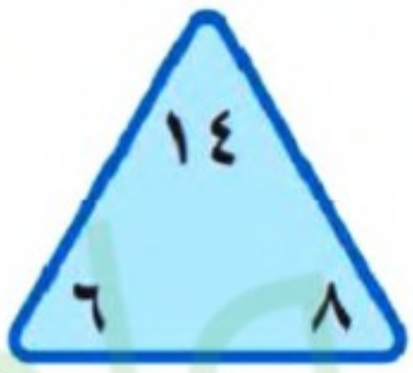

٦ + ٨ = ١٤

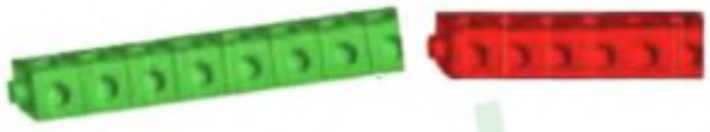

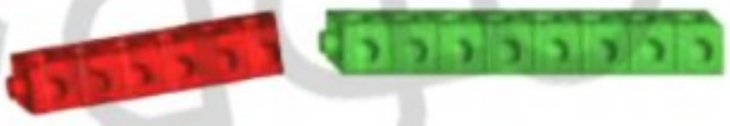

١٤ − ٦ = ٨

١٤ − ٨ = ٦

٦

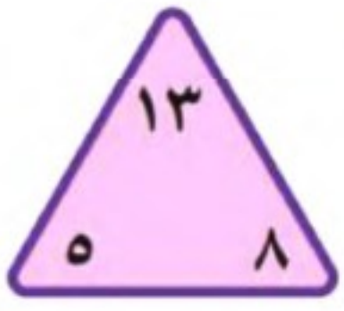

٨ + ٥ = ١٣ ١٣ − ٥ = ٨

٥ + ٨ = ١٣ ١٣ − ٨ = ٥

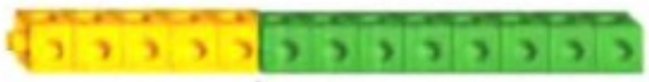

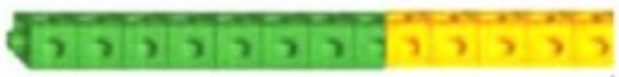

٨ + ٥ = ١٣

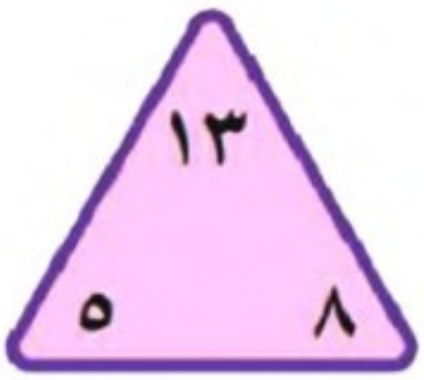

٥ + ٨ = ١٣

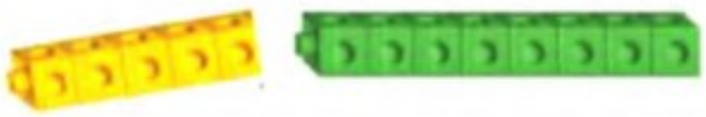

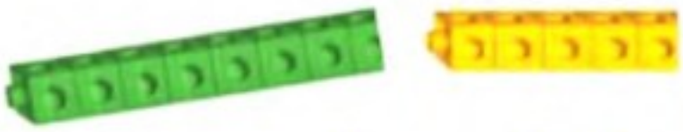

١٣ − ٥ = ٨

١٣ − ٨ = ٥

Ministry of Education
2022 - 1444

60-81.indd 77 موقع واجباتي 27/03/2022 9:29 PM

موقع واجباتي

٧

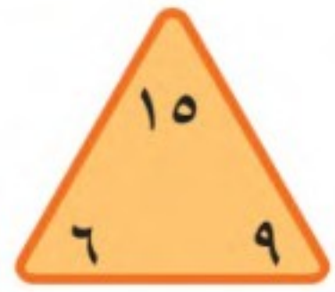

٩ + ٦ = ١٥

٦ + ٩ = ١٥

١٥ − ٦ = ٩

١٥ − ٩ = ٦

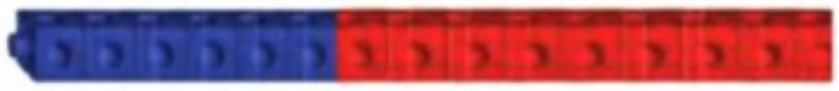

٩ + ٦ = ١٥

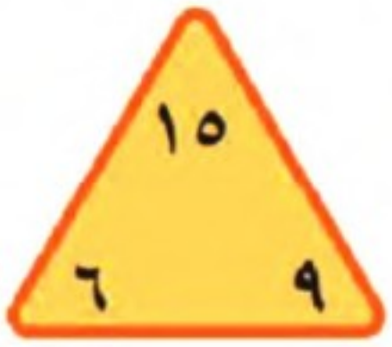

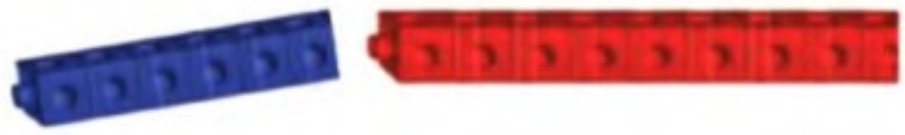

١٥ − ٦ = ٩

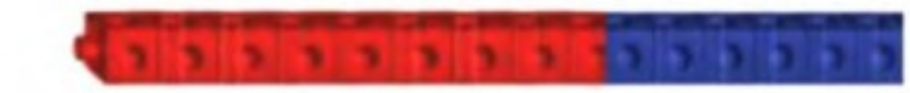

٦ + ٩ = ١٥

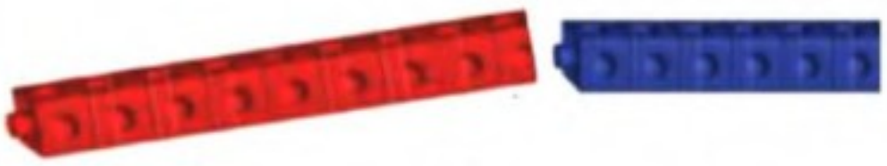

١٥ − ٩ = ٦

٨

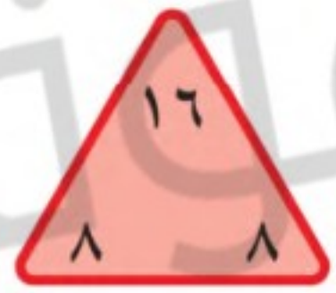

٨ + ٨ = ١٦

١٦ − ٨ = ٨

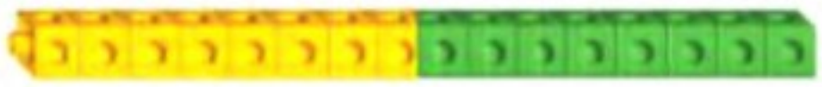

٨ + ٨ = ١٦

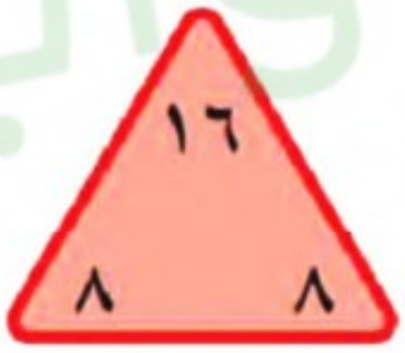

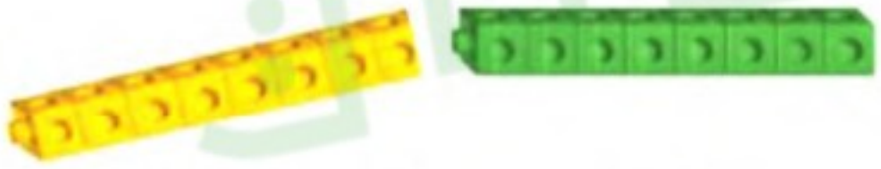

١٦ − ٨ = ٨

مسائلُ مهاراتِ التفكيرِ العُليا

٩ **الجَبْرُ:** أَكْتُبُ الأَعْدَادَ المَفْقُودَةَ فِي ☐ :

٣ + ١٠ = ١٣

١٣ − ٣ = ١٠

١٠ + ٣ = ١٣

١٣ − ١٠ = ٣

نشاطٌ منزليٌّ

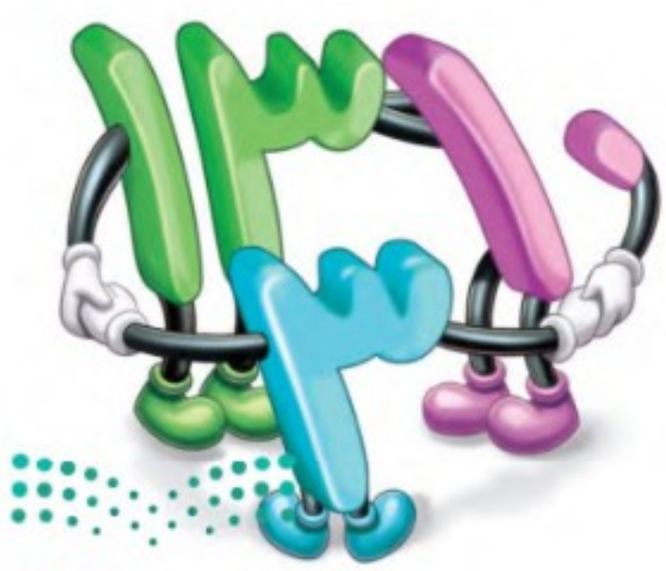

اطلب إلى طفلك أن يكتب بقيّة الحقائق المُتَرَابِطَة بجملة الجمع ٦ + ٧ = ١٣.

وزارة التعليم
Ministry of Education
2022 - 1443

60-81.indd 77 موقع واجباتي 27/03/2022 9:29 PM

موقع واجباتي

اِخْتِبارُ الفَصْلِ ٣

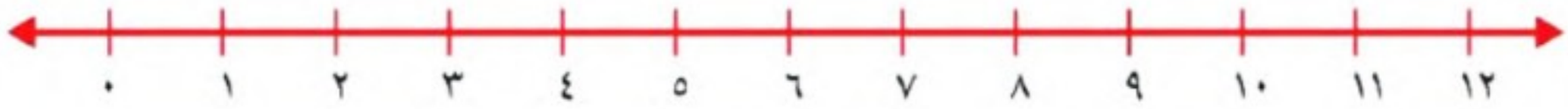

أَطْرَحُ بِالعَدِّ التَّنَازُلِيِّ مُسْتَعْمِلًا خَطَّ الأَعْدَادِ:

١ ١٠ − ٢ = ٨

٢ ٩ − ٣ = ٦

أَجِدُ نَاتِجَ الطَّرْحِ، ثُمَّ أُحوِّطُ كُلَّ مَسْأَلَةٍ يَكُونُ نَاتِجُ الطَّرْحِ فِيهَا يُسَاوِي صِفْرًا:

٣
٦
− ٦
٠

٤
٩
− ٩
٠

٥
٨
− ٣
٥

٦
٧
− ١
٦

أَجِدُ نَاتِجَ الطَّرْحِ، ثُمَّ أُحوِّطُ كُلَّ مَسْأَلَةٍ أَسْتَعِينُ فِيهَا بِحَقَائِقِ جَمْعِ الْعَدَدِ وَنَفْسِهِ:

٧ ٨ − ٤ = ٤

٨ ١٢ − ٨ = ٤

٩ ١٠ − ٥ = ٥

١٠ ٩ − ٥ = ٤

أَجِدُ نَاتِجَ الطَّرْحِ مُسْتَعْمِلًا حَقَائِقَ الْجَمْعِ:

١١
٨
+ ٦
١٤

١٤
− ٦
٨

١٢
٩
+ ٧
١٦

١٦
− ٩
٧

١٣
٩
+ ٥
١٤

١٤
− ٥
٩

وزارة التعليم
Ministry of Education
2022 - 1444

60-81.indd 78 موقع واجباتي 27/03/2022 9:29 PM

موقع واجباتي

١٤ أُحوِّطُ جُمْلَةَ الطَّرْحِ المُتَرَابِطَةَ بِجُمْلَةِ الْجَمْعِ ٨ + ٥ = ١٣ :

١٣ − ٥ = ٨	١٨ − ١٥ = ٣	١٢ − ٥ = ٧	١٦ − ٨ = ٨

أَجِدُ العَدَدَ المَفْقُودَ:

١٥ ٧ + [٧] = ١٤

١٤ − ٧ = [٧]

١٦ ٥ + [٦] = ١١

١١ − ٥ = [٦]

أُكْمِلُ الْحَقَائِقَ المُتَرَابِطَةَ الآتِيَةَ:

١٧

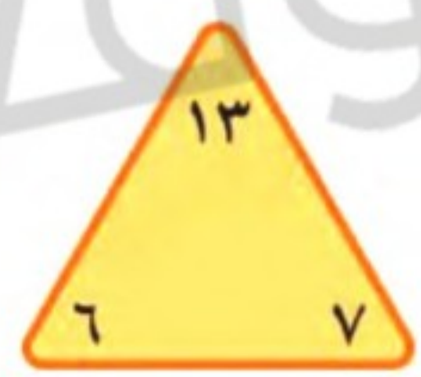

٧ + ٦ = ١٣ ١٣ − ٦ = ٧

٦ + ٧ = ١٣ ١٣ − ٧ = ٦

أَحُلُّ المَسْأَلَةَ

١٨ رَسَمَتْ إِلْهَامُ ١٤ وَرْدَةً. إِذَا لَوَّنَتْ ٩ مِنْها بِاللَّوْنِ الأَصْفَرِ، وَلَوَّنَتِ الْبَاقِيَ بِاللَّوْنِ الأَحْمَرِ، فَكَمْ وَرْدَةً لَوَّنَتْ إِلْهَامُ بِاللَّوْنِ الأَحْمَرِ؟

١٤ − ٩ = ٥ وَرْدَاتٍ

١٩ غَرَسَ مُحَمَّدٌ بَعْضَ البُذُورِ فِي حَدِيقَةِ مَنْزِلِهِ، فَنَبَتَتْ مِنْهَا ٣، ولَمْ تَنْبُتْ ٦. مَا عَدَدُ البُذُورِ التي غَرَسَهَا مُحَمَّدٌ؟

٣ + ٦ = ٩ بُذُورٍ

وزارة التعليم
Ministry of Education
2022 - 1443
موقع واجباتي
60-81.indd 79 27/03/2022 9:29 PM

موقع واجباتي

الاخْتِبارُ التَّراكُمِيُّ
الفُصُولُ ١-٣

أَخْتَارُ الإِجَابَةَ الصَّحِيحَةَ:

١ مَعَ فَيصَلٍ ١٢ رِيالًا، إِذَا اشْتَرَى دَفْتَرًا بِـ ٩ رِيالاتٍ، وَبَقِيَ مَعَهُ ٣ رِيالاتٍ، فَمَا الحَقِيقَةُ الَّتي تُمَثِّلُ هَذِهِ المَسْأَلَةَ؟

٣ + ٩ = ١٢ ○ ١٢ − ٩ = ٣ ●

٩ + ٢ = ١٢ ○ ١٢ − ٣ = ٩ ○

٢

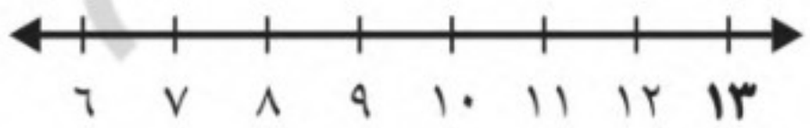

أَعُدُّ تَنَازُلِيًّا لِأَجِدَ نَاتِجَ الطَّرْحِ مُسْتَعْمِلًا خَطَّ الأَعْدادِ:

١٣ − ٢ = ...

٩ ○ ١٠ ○ ١١ ● ١٢ ○

٣ أَيُّ الحَقَائِقِ التَّالِيَةِ أَسْتَعْمِلُهَا لِأَجِدَ العَدَدَ المَفْقُودَ؟

٨ + ☐ = ١٣

١٣ − ٨ = ٥ ● ١٣ + ٨ = ٢١ ○

١٣ − ٦ = ٧ ○ ٨ − ٥ = ٣ ○

٤ مَا حَقِيقَةُ جَمْعِ العَدَدِ وَنَفْسِهِ الَّتي لَهَا نَاتِجُ الجَمْعِ نَفْسُهُ؟

٩ + ٧ = ١٦

٩ + ٩ ○ ٨ + ٨ ●

٧ + ٧ ○ ٦ + ٦ ○

٥ مَا حَلُّ المَسْأَلَةِ التَّالِيَةِ؟

٩ − ١ = ...

٧ ○ ٨ ●

٩ ○ ١٠ ○

٦ أَيُّ الجُمَلِ الآتِيَةِ تُسْتَعْمَلُ لِلتَّحَقُّقِ مِنْ صِحَّةِ نَاتِجِ : ١٢ − ٥ ؟

١٢ + ٥ = ١٧ ○ ١٢ − ٧ = ٥ ○

٥ + ٥ = ١٠ ○ ٥ + ٧ = ١٢ ●

وزارة التعليم
Ministry of Education
2022 - 1444

60-81.indd 80 موقع واجباتي 27/03/2022 9:29 PM

موقع واجباتي

٧ مَعَ سَارَةَ ٧ وَرْدَاتٍ، وَأَعْطَتْهَا مُنَى ٧ وَرْدَاتٍ أُخْرَى. كَمْ وَرْدَةً أَصْبَحَتْ مَعَ سَارَةَ؟

١٣ ◯ ١٤ ◯

١٥ ◯ ٢٠ ◯

٨

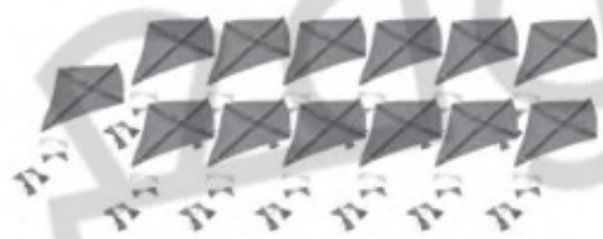

أَنْظُرُ إِلَى الطَّائِرَاتِ الوَرَقِيَّةِ أَدْناهُ. مَا عَدَدُهَا تَقْرِيبًا؟

١٠ تقريبًا ◯ ٢٠ تقريبًا ◯

٣٠ تقريبًا ◯ ٤٠ تقريبًا ◯

٩

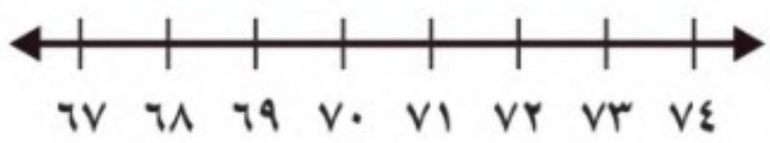

مَا العَدَدُ الوَاقِعُ بَيْنَ العَدَدَيْنِ ٦٧، ٧٤؟

٦١ ◯ ٦٧ ◯

٧٠ ◯ ٧٧ ◯

١٠

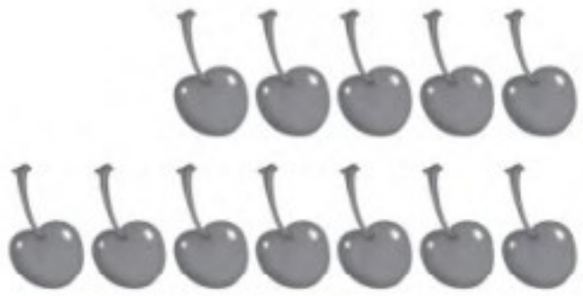

مَعَ سُعَادَ ٥ حَبَّاتٍ مِنَ الكَرَزِ، وَمَعَ سَمَرَ ٧ حَبَّاتٍ. كَمْ حَبَّةً مَعَ الفتاتين ؟

٥ + ٧ = ١٢ حَبَّةً

١١ يُبَيِّنُ الجَدْوَلُ الآتِي كُراتِ التِّنِسِ فِي مَدْرَسةٍ.

مَجْموعةُ كُراتِ التِّنِسِ	
اللونُ	العددُ
أبيضُ	١٢
أخضرُ	٥
أصفرُ	٧

مَا الحَقيقَةُ الَّتِي تُبَيِّنُ عَدَدَ الكُراتِ البَيضاءِ الَّتِي تَزيدُ عَلَى عَدَدِ الكُراتِ الخَضْراءِ؟

١٢ - ٧ ◯ ١٢ - ٥ ◯ ٧ + ٥ ◯ ٧ - ٥ ◯

١٢

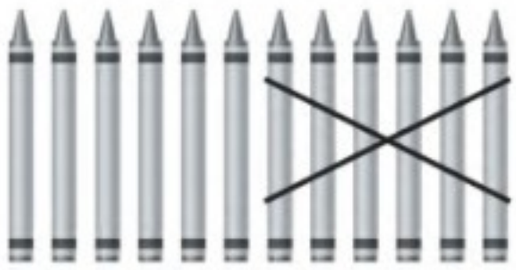

لَدَى تُركيٍّ ١٢ قَلَمَ تَلْوينٍ، أَعْطَى صَديقَهُ ٦ مِنْها. كَمْ قَلَمَ تَلْوينٍ بَقِيَ لَدَى تُرْكيٍّ؟

١٢ - ٦ = ٦ أَقْلامَ تَلْوينٍ

وزارة التعليم
Ministry of Education
2022 - 1443
موقع واجباتي
27/03/2022 9:29 PM